タイル因数分解　①

バラバラの３種類のタイルを
うまく合わせて長方形にしなさい。

例

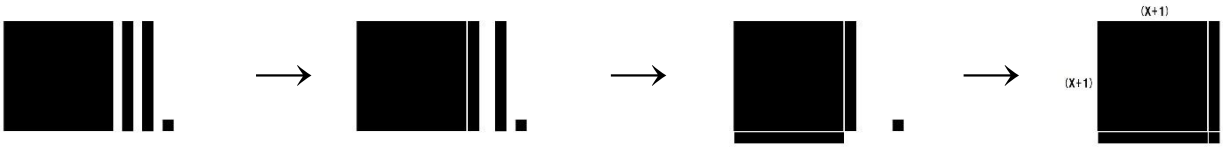

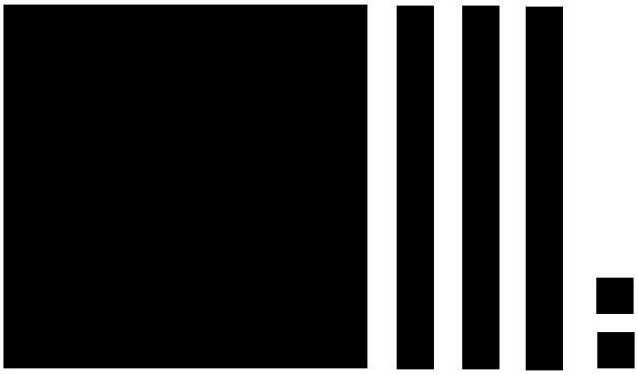

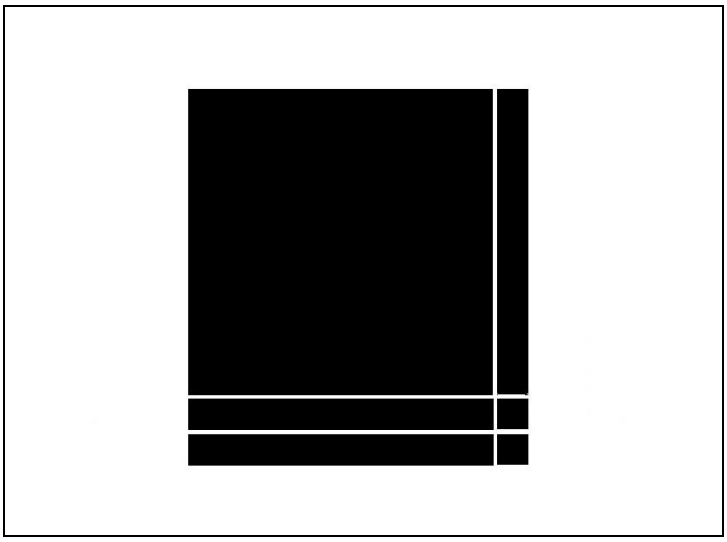

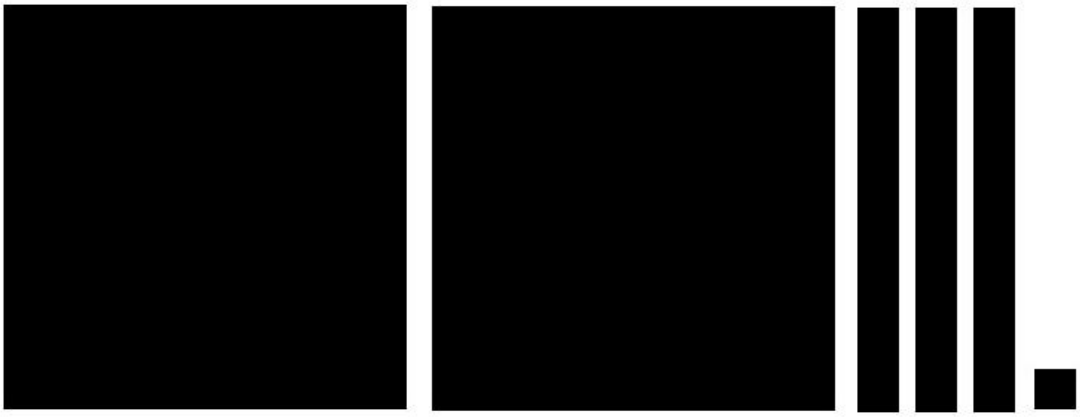

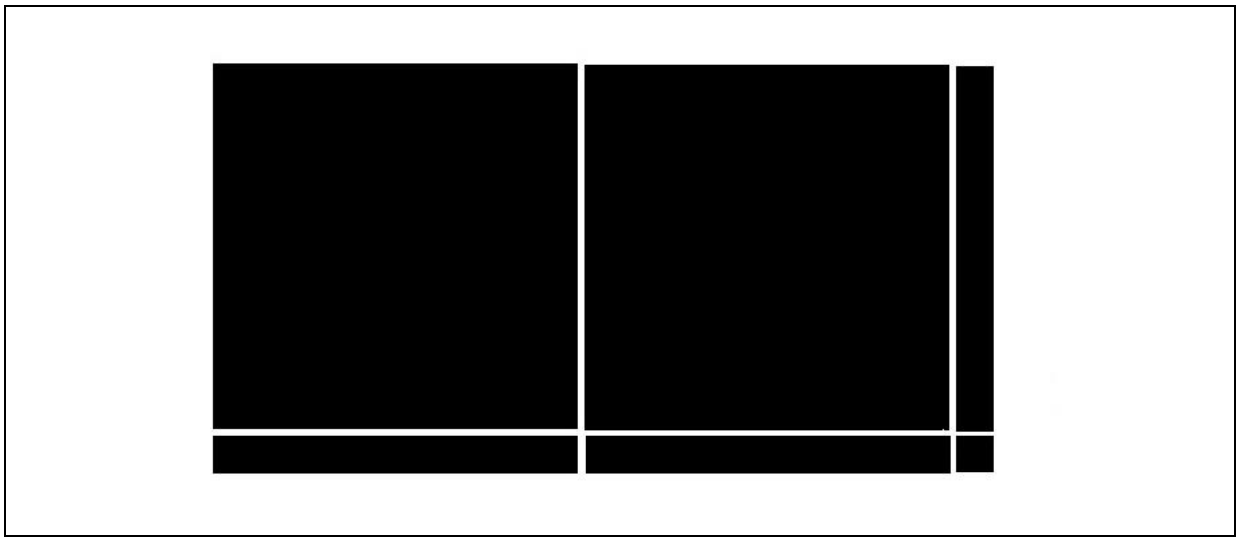

タイル因数分解　②

バラバラの３種類のタイルを
うまく合わせて長方形にしなさい。

例

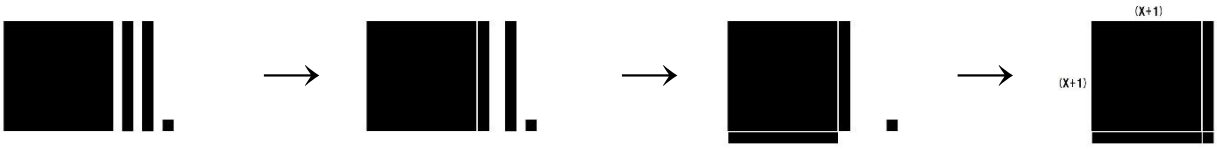

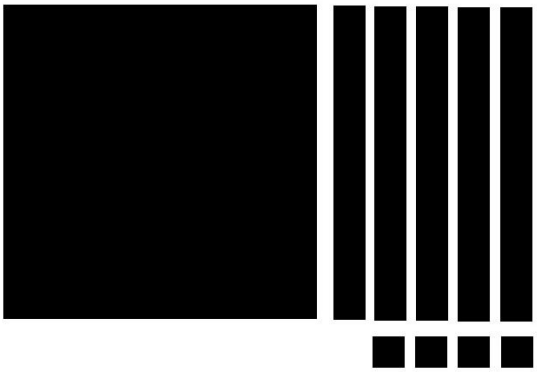

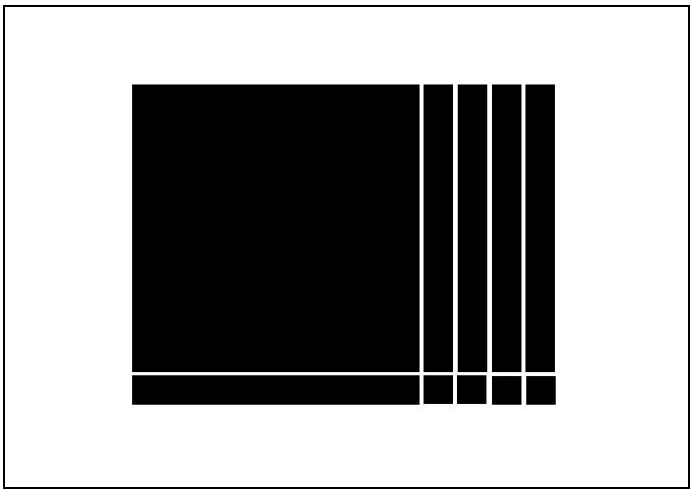

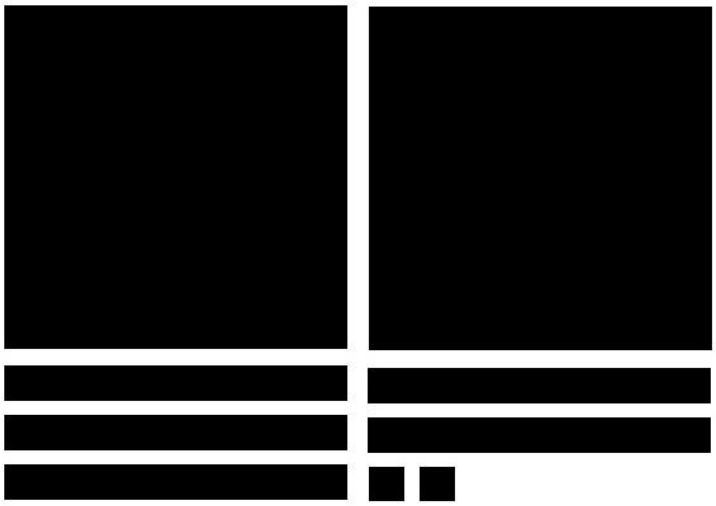

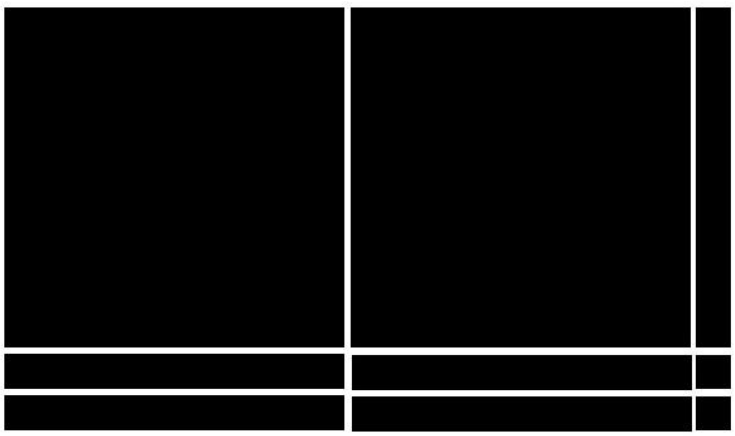

タイル因数分解　③

バラバラの３種類のタイルを
うまく合わせて長方形にしなさい。

例

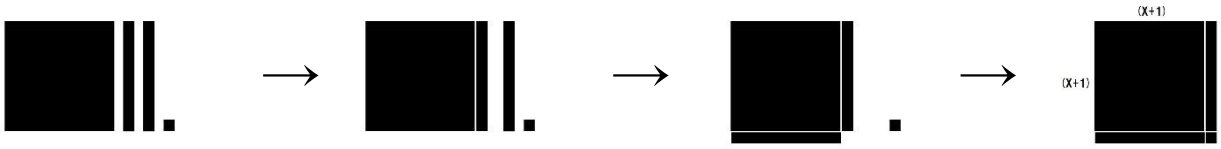

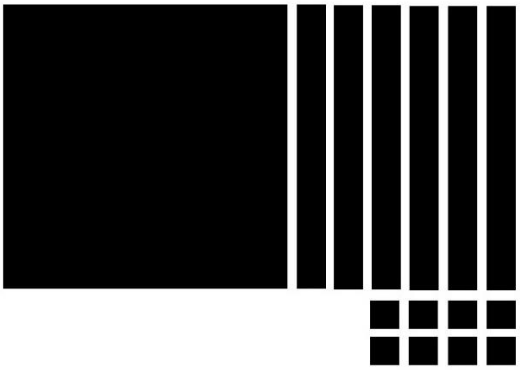

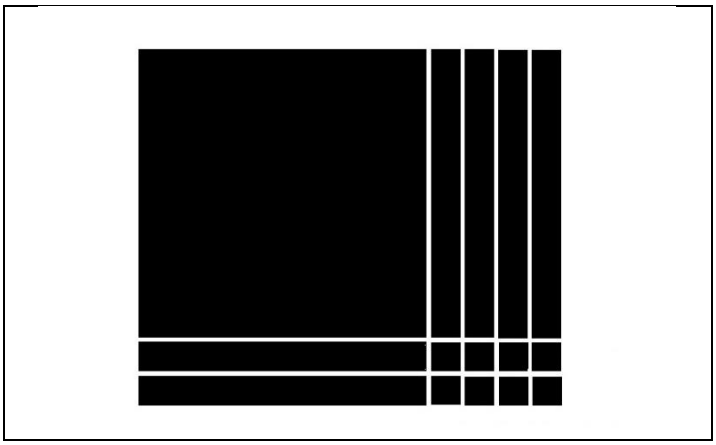

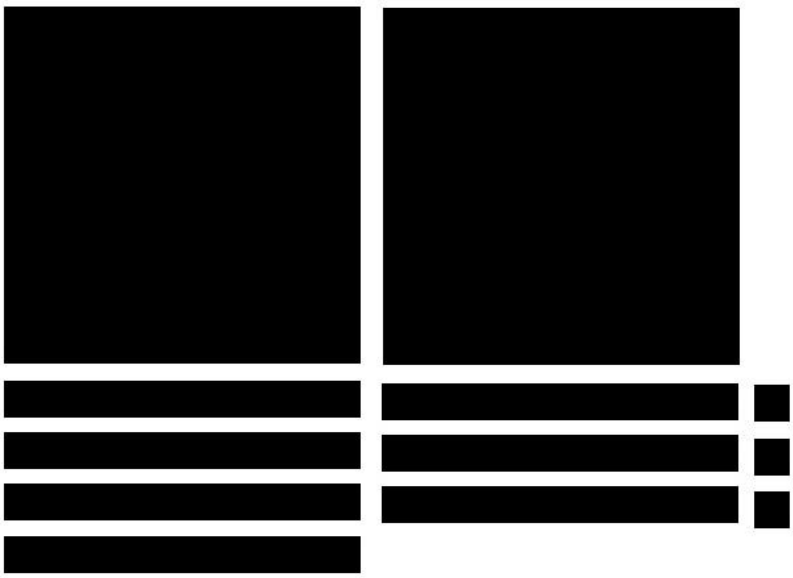

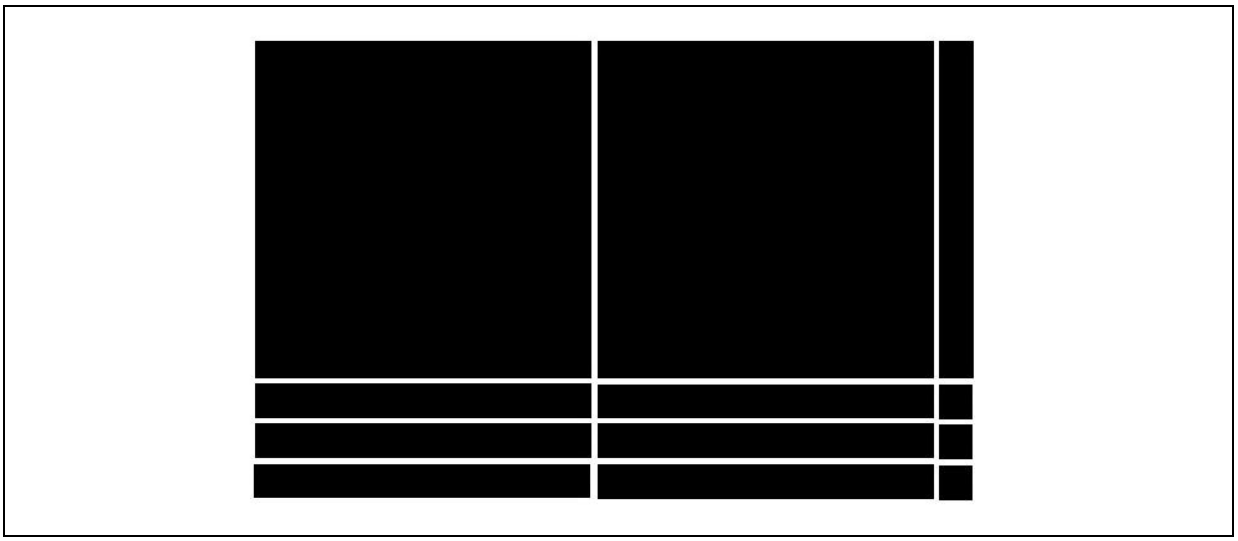

タイル因数分解　④

バラバラの３種類のタイルを
うまく合わせて長方形にしなさい。

例

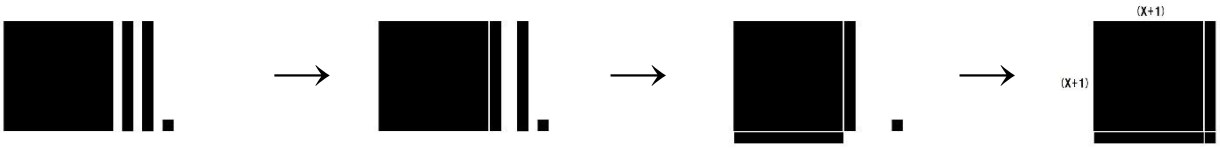

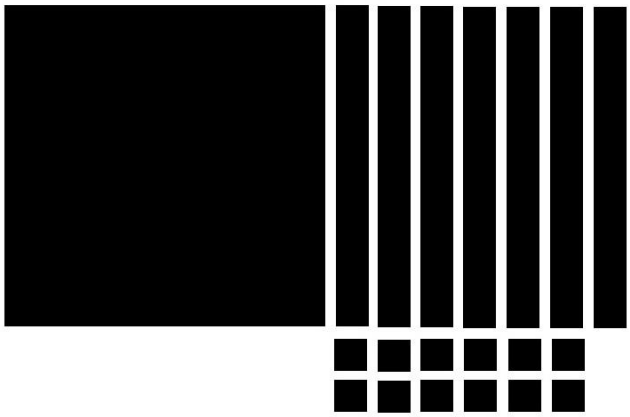

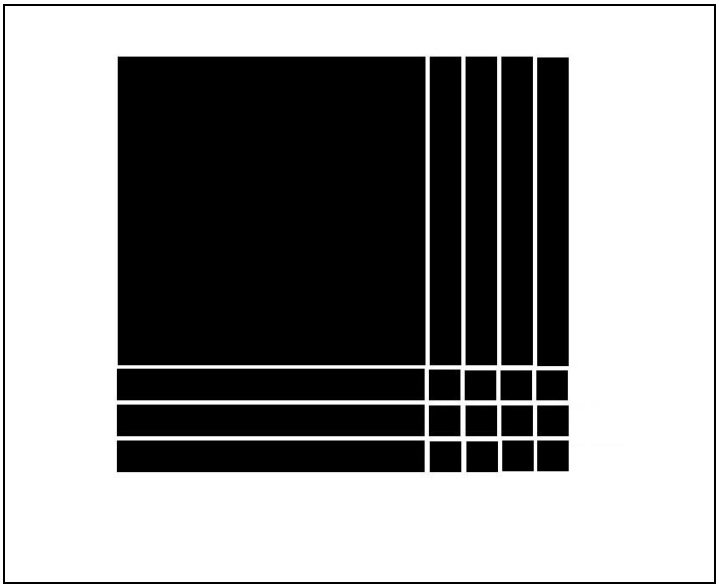

赤は消しタイル。黒タイルに赤タイルを重ねると黒タイルは消える。したがって、何もないところに黒タイルと赤タイルを置くことができる。この考え方を利用して下記の問題を考える。

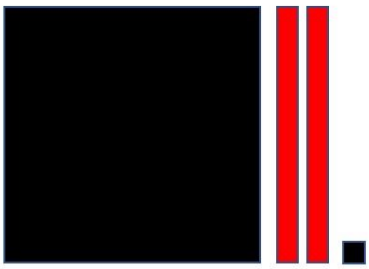

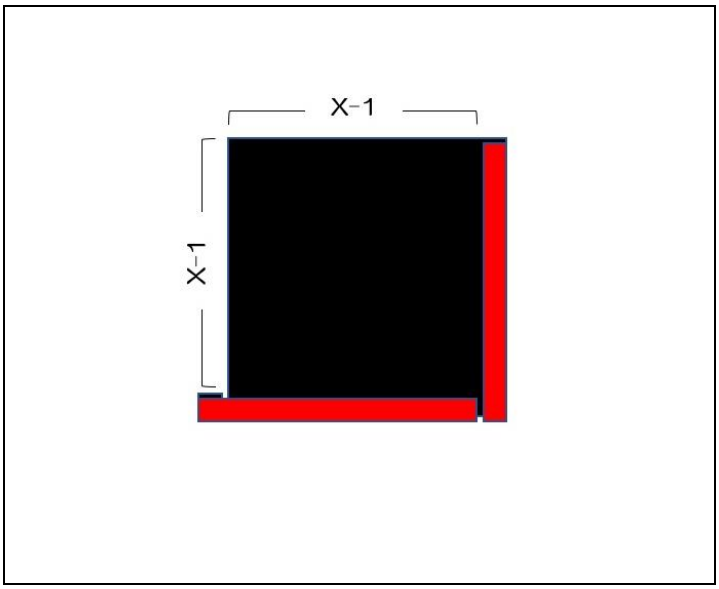

タイル因数分解　⑤

バラバラの３種類のタイルを
うまく合わせて長方形にしなさい。

例

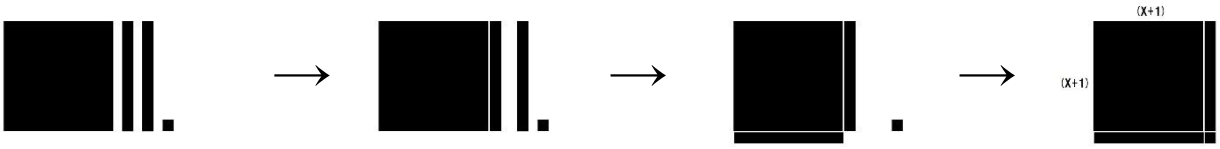

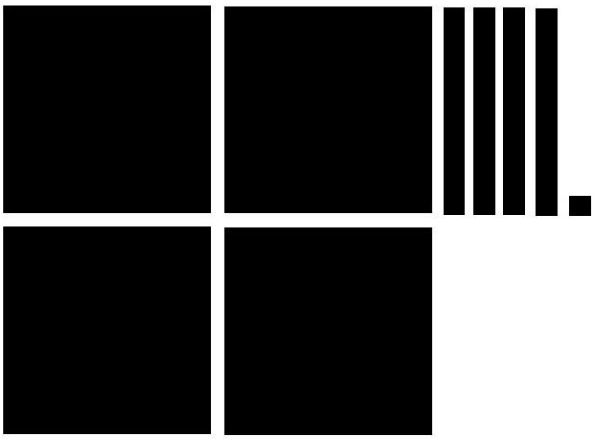

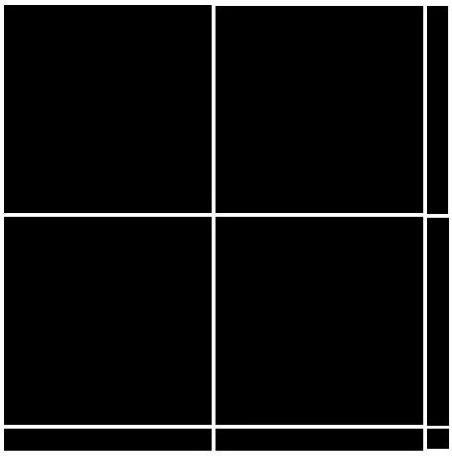

赤は消しタイル。黒タイルに赤タイルを重ねると黒タイルは消える。したがって、何もないところに黒タイルと赤タイルを置くことができる。この考え方を利用して下記の問題を考える。

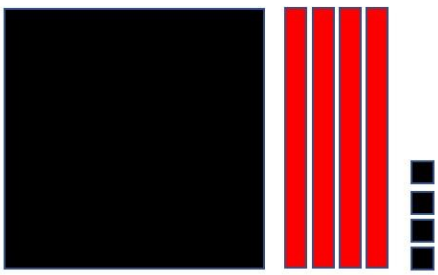

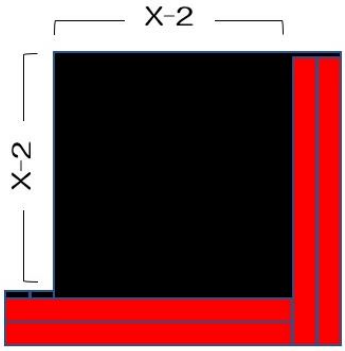

タイル因数分解　⑥

バラバラの３種類のタイルを
うまく合わせて長方形にしなさい。

例

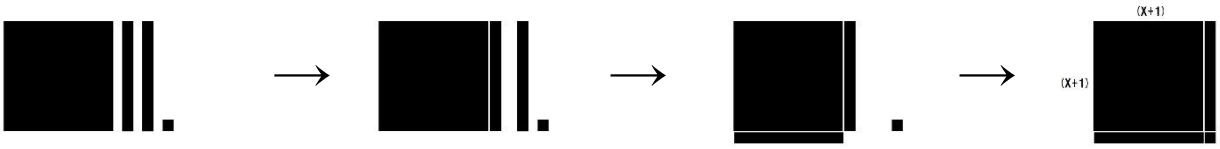

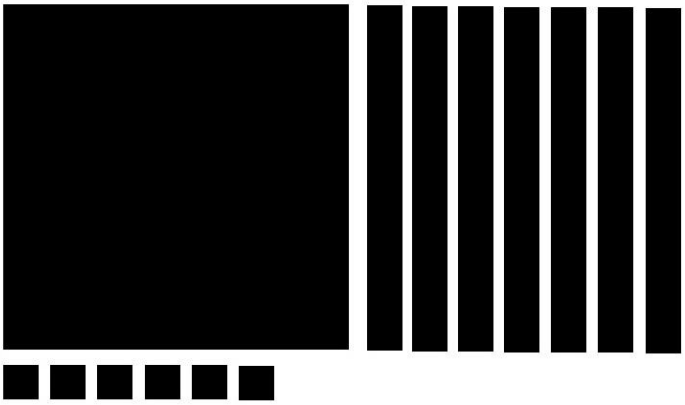

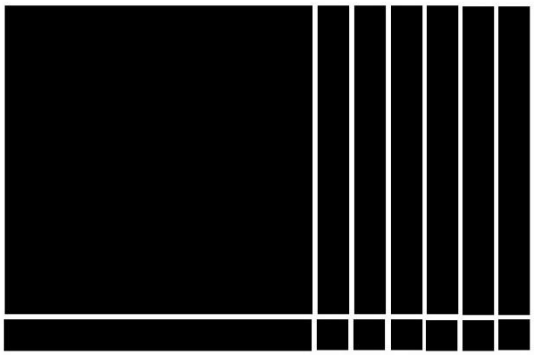

赤は消しタイル。黒タイルに赤タイルを重ねると黒タイルは消える。したがって、何もないところに黒タイルと赤タイルを置くことができる。この考え方を利用して下記の問題を考える。

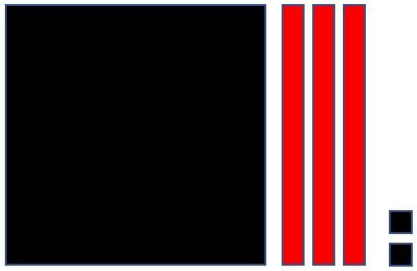

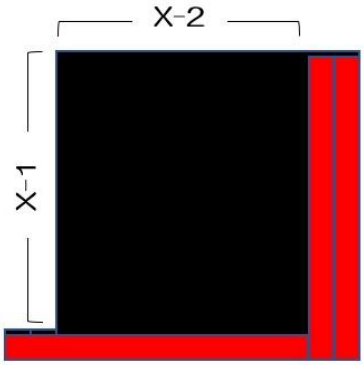

タイル因数分解　⑦

バラバラの３種類のタイルを
うまく合わせて長方形にしなさい。

例

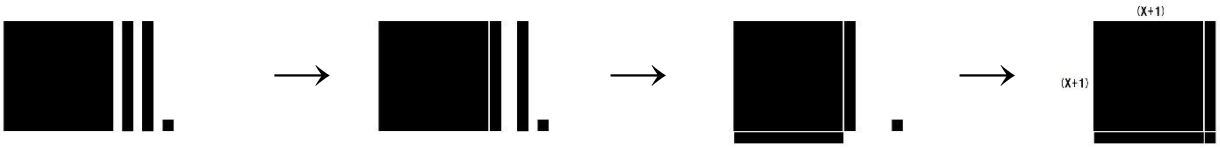

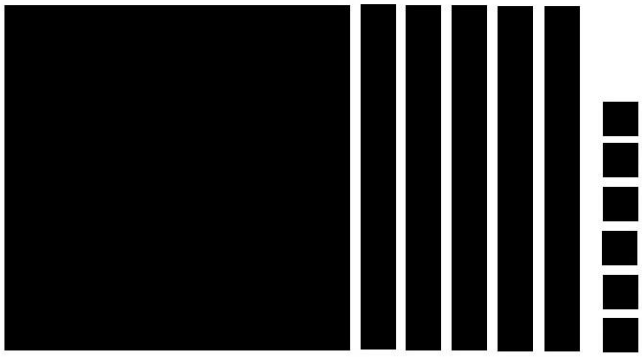

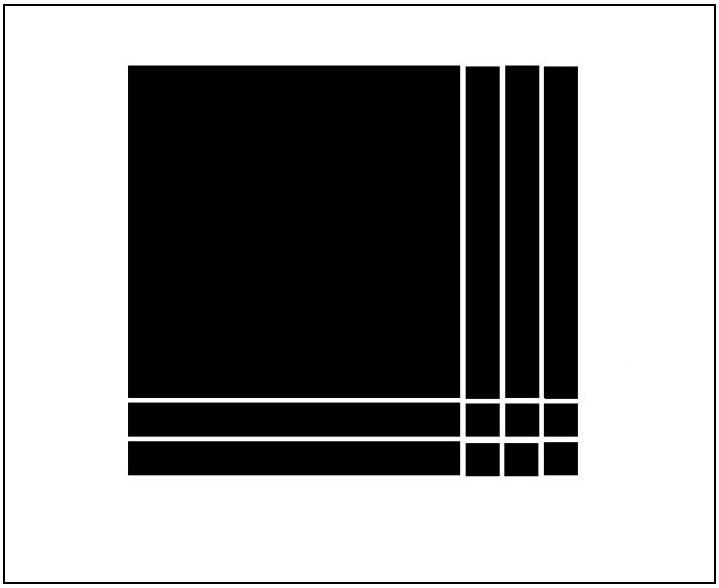

赤は消しタイル。黒タイルに赤タイルを重ねると黒タイルは消える。したがって、何もないところに黒タイルと赤タイルを置くことができる。この考え方を利用して下記の問題を考える。

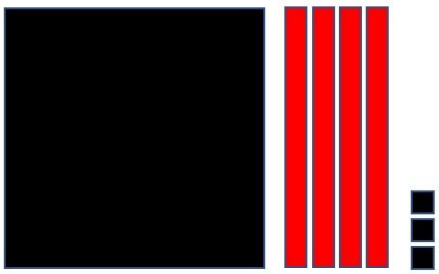

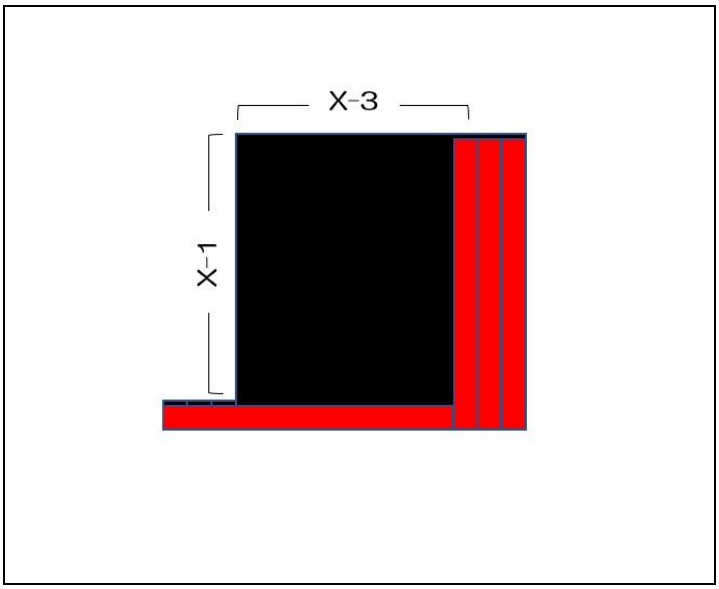

タイル因数分解　⑧

バラバラの３種類のタイルを
うまく合わせて長方形にしなさい。

例

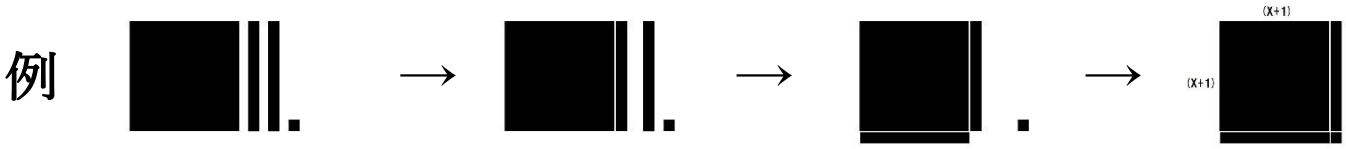

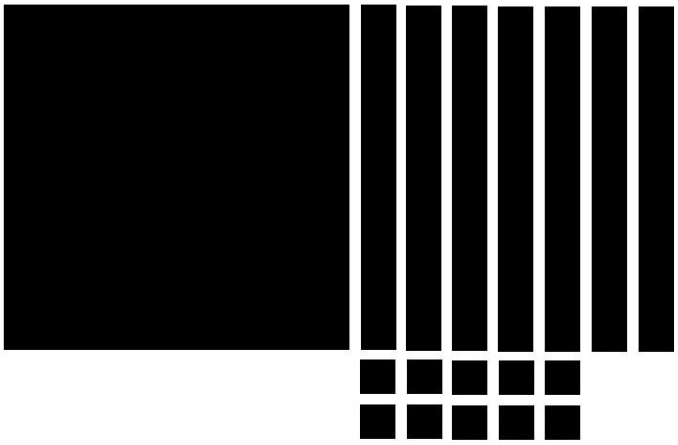

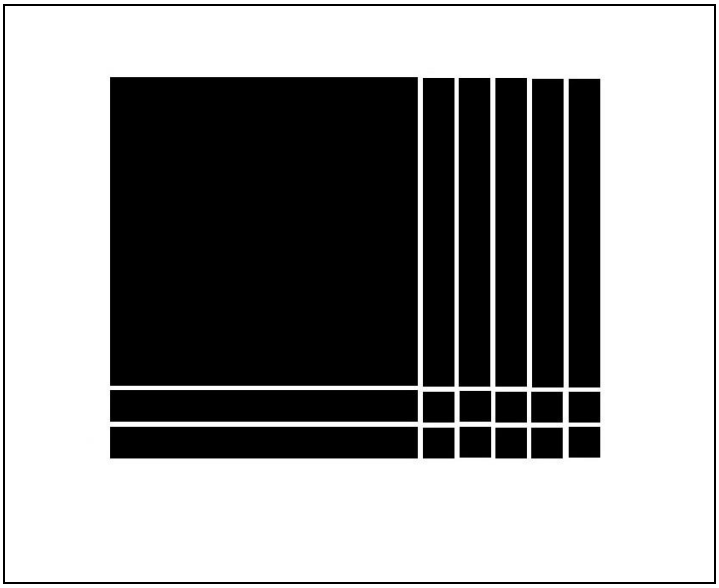

赤は消しタイル。黒タイルに赤タイルを重ねると黒タイルは消える。したがって、何もないところに黒タイルと赤タイルを置くことができる。この考え方を利用して下記の問題を考える。

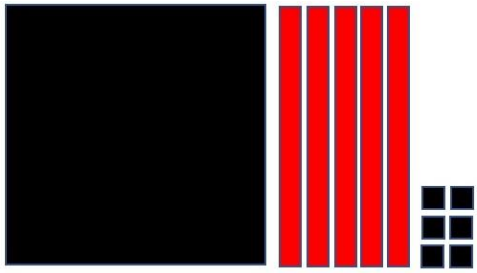

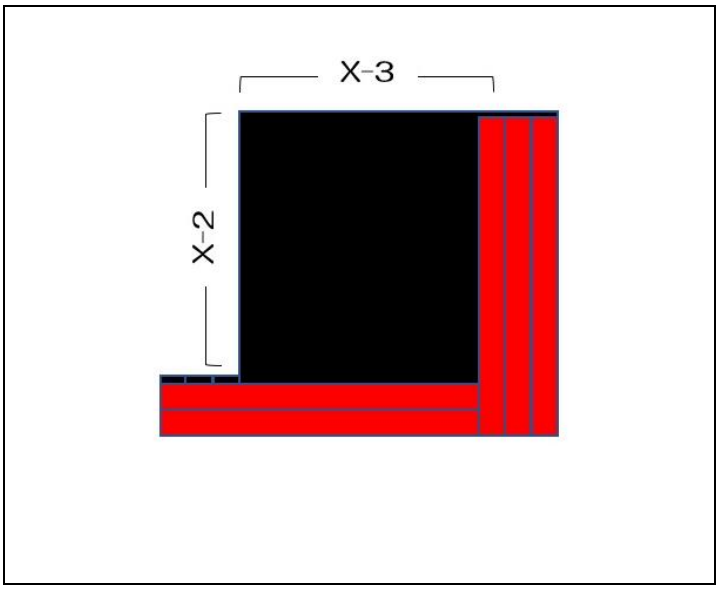

タイル因数分解　⑨

バラバラの３種類のタイルを
うまく合わせて長方形にしなさい。

例

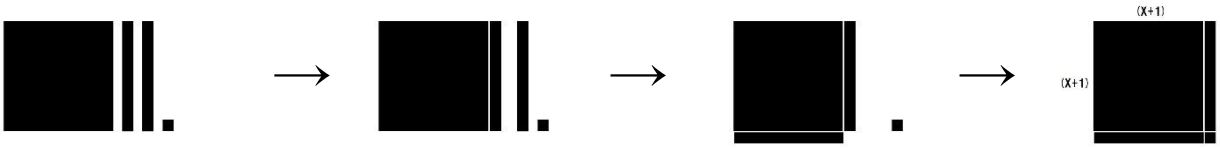

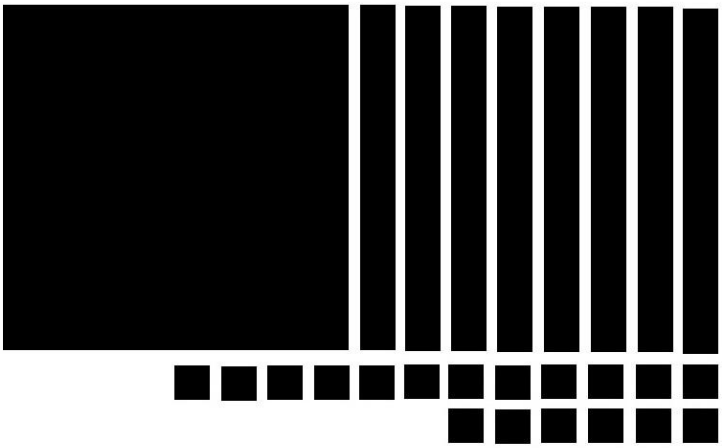

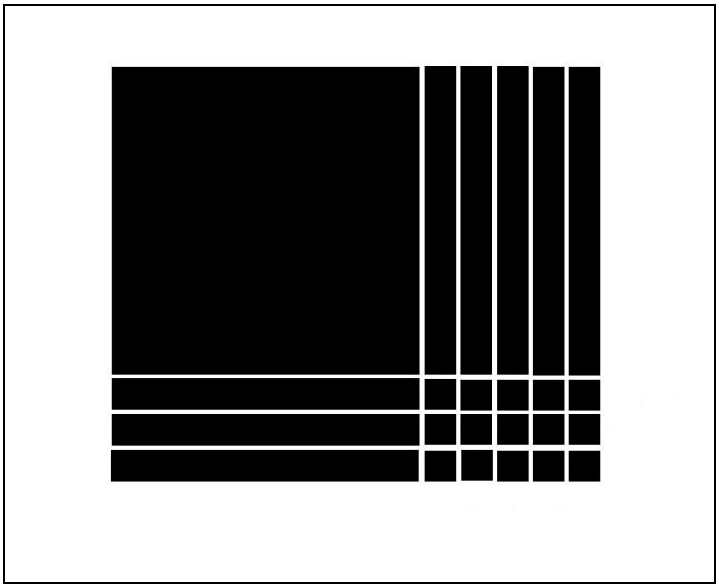

赤は消しタイル。黒タイルに赤タイルを重ねると黒タイルは消える。したがって、何もないところに黒タイルと赤タイルを置くことができる。この考え方を利用して下記の問題を考える。

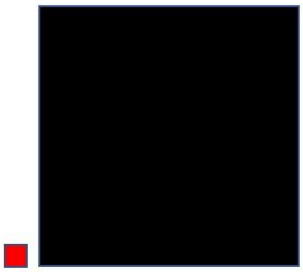

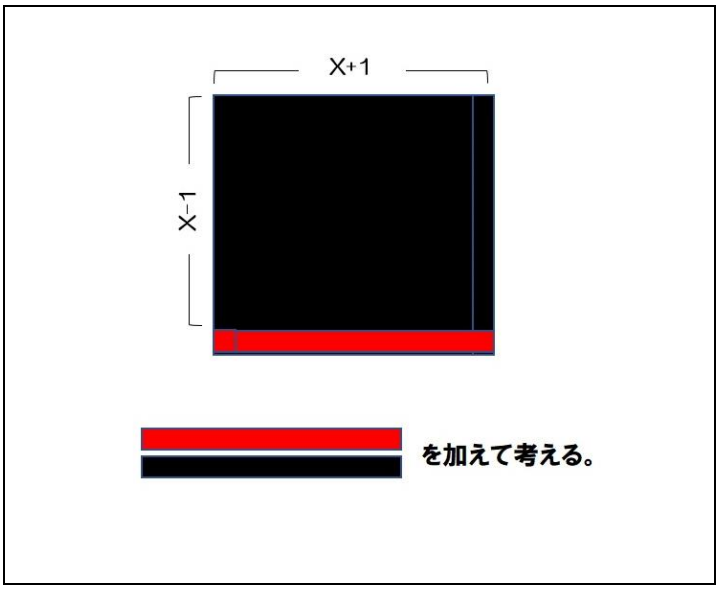

タイル因数分解　⑩

バラバラの３種類のタイルを
うまく合わせて長方形にしなさい。

例

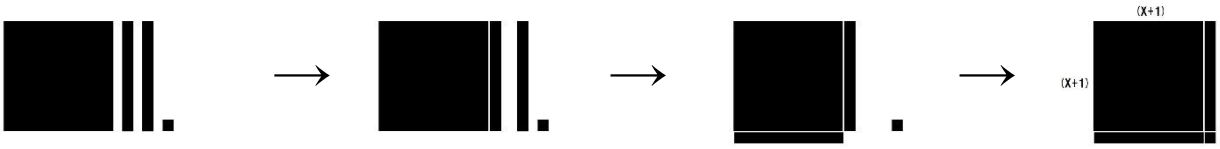

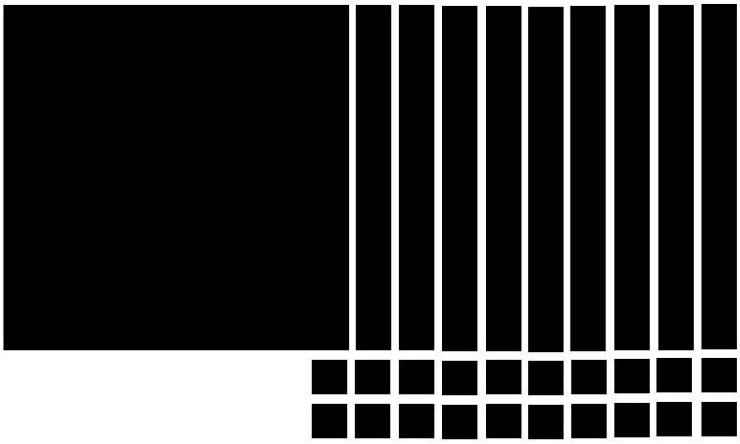

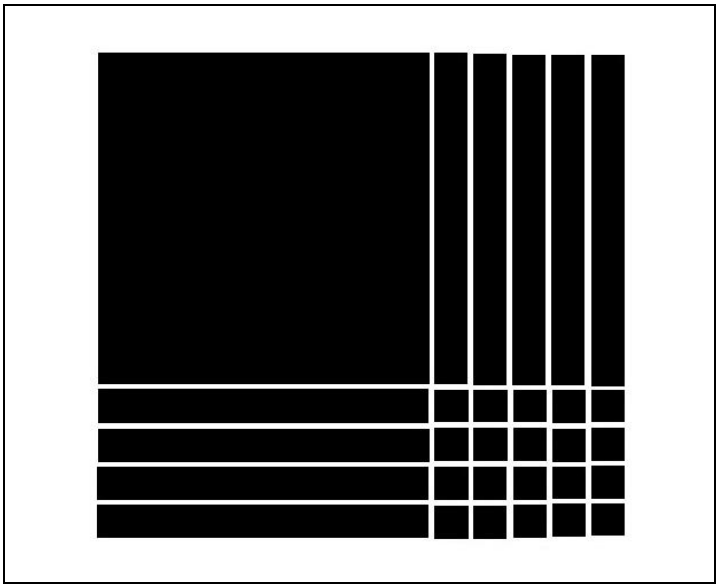

赤は消しタイル。黒タイルに赤タイルを重ねると黒タイルは消える。したがって、何もないところに黒タイルと赤タイルを置くことができる。この考え方を利用して下記の問題を考える。

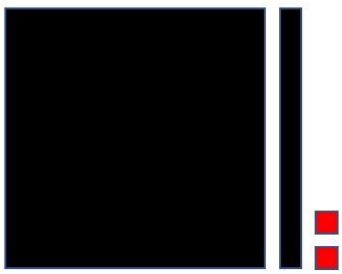

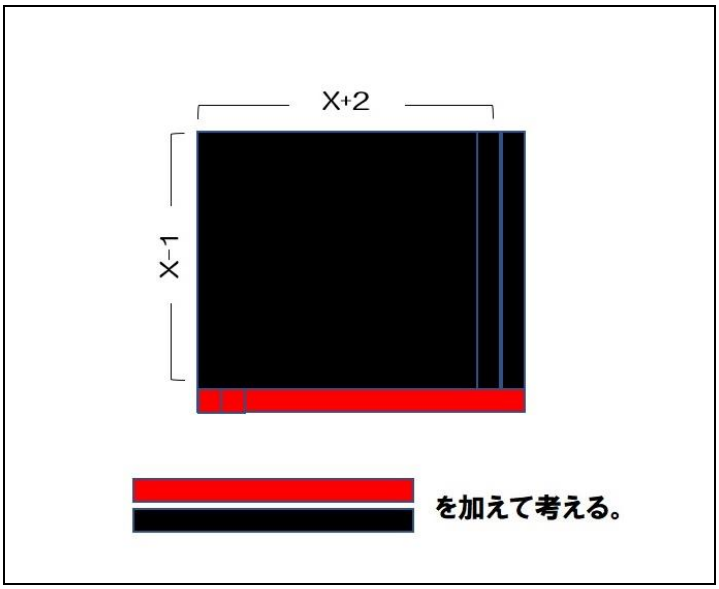